Aufgabe 1: Gruppenarbeit
Finde gemeinsam mit deiner Gruppe heraus, welche Flagge[1] zu welchem Land gehört!

Gruppe 1:

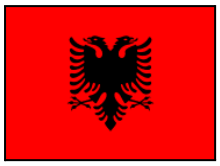	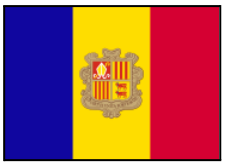	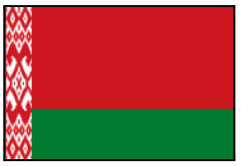	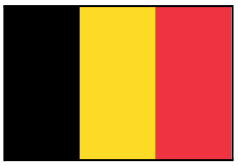	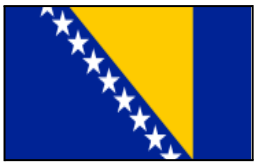
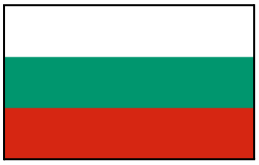	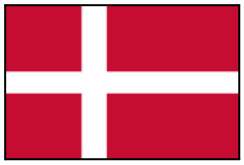	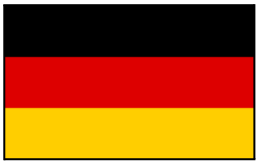	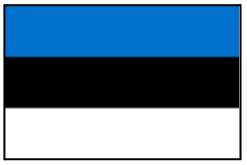	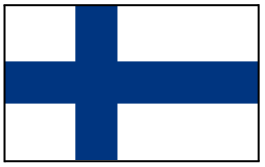

Belgien – Bosnien & Herzegowina – Belarus/Weißrussland – Estland– Andorra– Bulgarien – Finnland – Dänemark – Deutschland – Albanien

Gruppe 2:

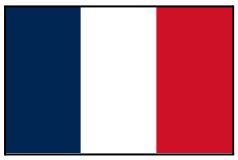	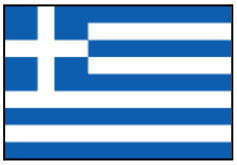	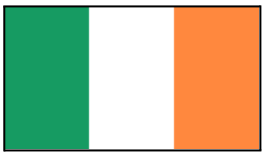	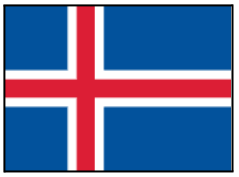	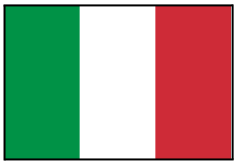
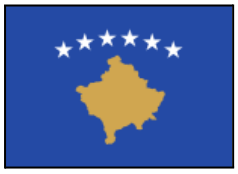	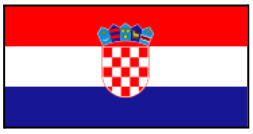	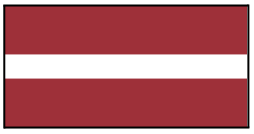	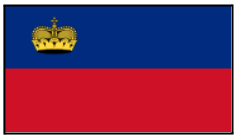	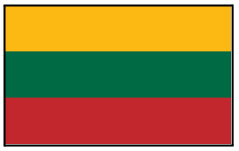

Island – Kosovo – Irland – Lettland – Liechtenstein – Griechenland – Italien – Frankreich – Kroatien – Litauen

[1] Quelle der Flaggen: https://de.wikipedia.org/wiki/Liste_der_L%C3%A4nder_Europas (01/02/22)

Gruppe 3:

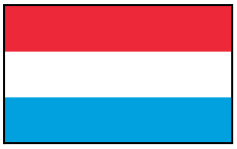	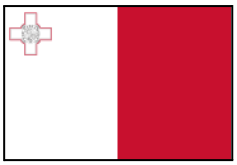	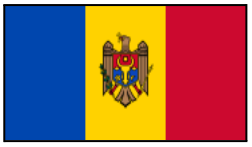	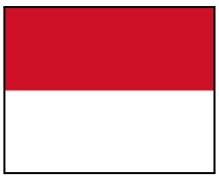	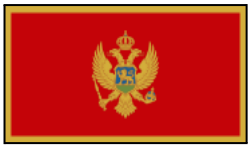
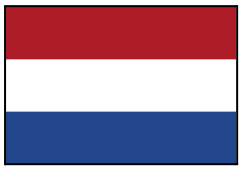	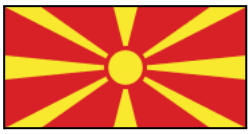	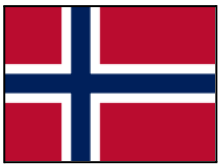	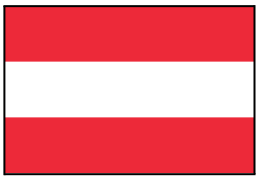	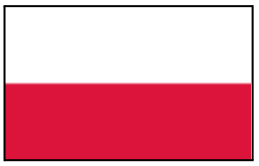

Moldau/Moldawien – Montenegro – Polen – Luxemburg – Monaco – Malta – Niederlande – Österreich – Norwegen – Nordmazedonien

Gruppe 4:

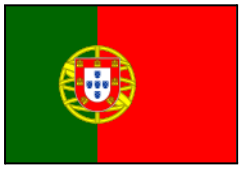	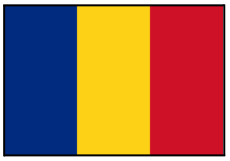	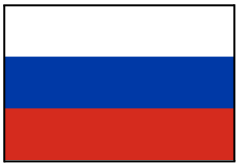	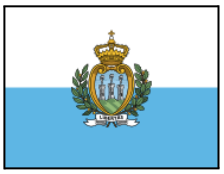	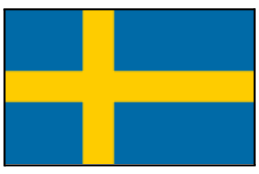
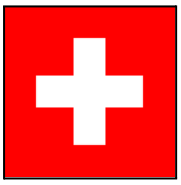	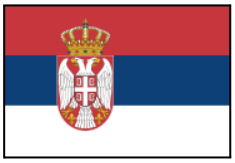	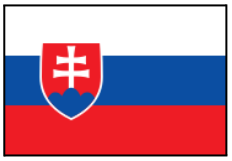	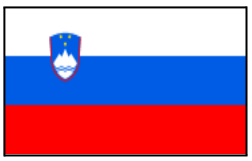	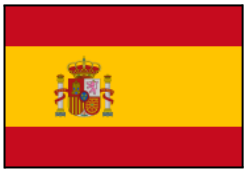

Slowakei – Rumänien – Portugal – Spanien – Schweiz – Russland – Serbien – Schweden – Slowenien – San Marino

Gruppe 5:

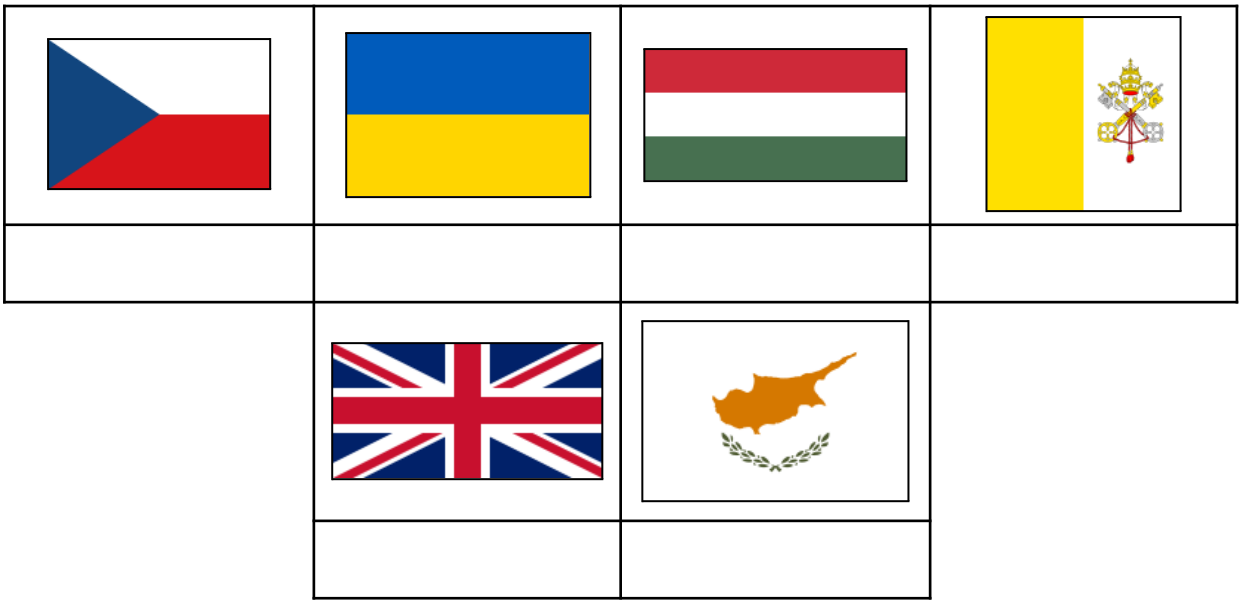

Zypern – Vatikanstadt – Ungarn – Ukraine – Tschechien – Vereinigtes Königreich